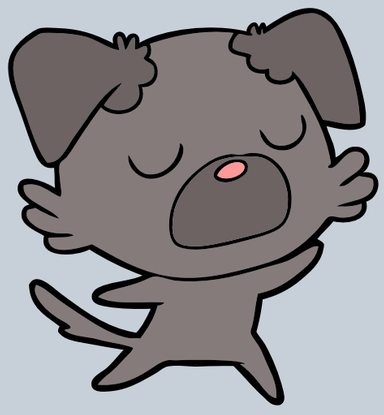	2	4	1	3
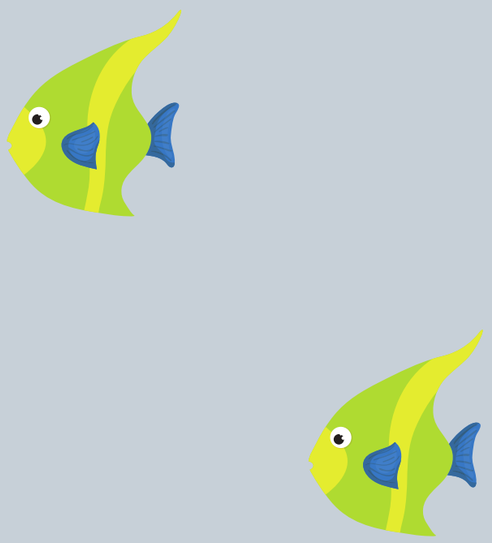	2	3	1	4
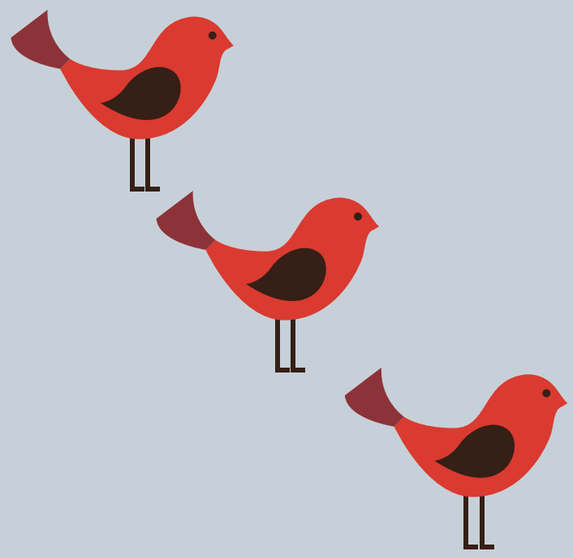	1	3	2	4
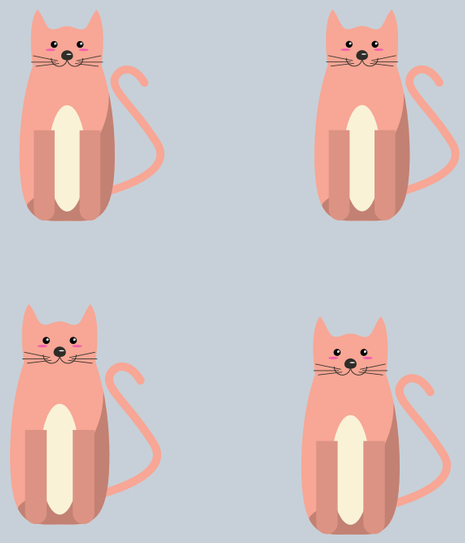	3	4	2	1

Játékliget

Együtt lenni érték

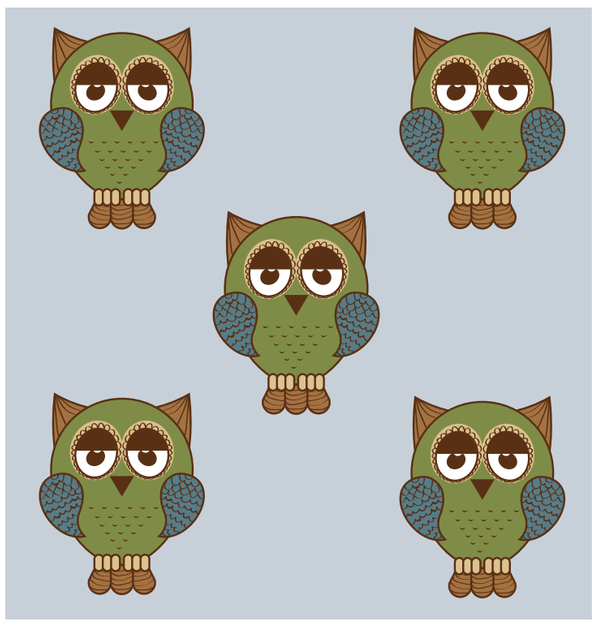	3	5	4	6
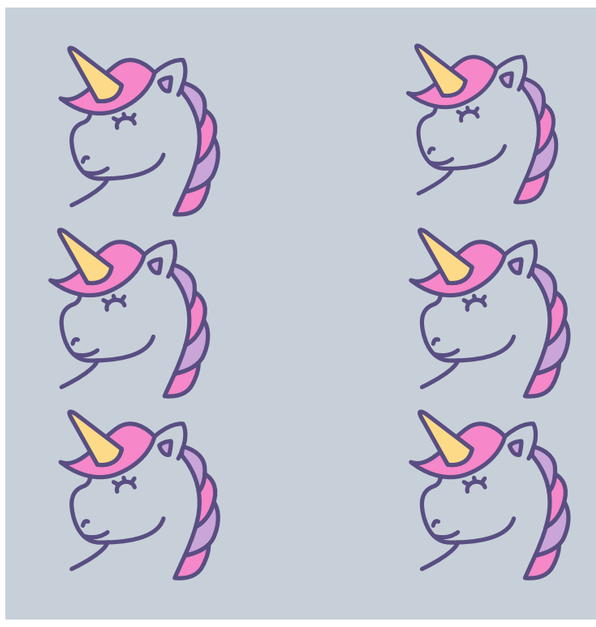	4	6	3	5
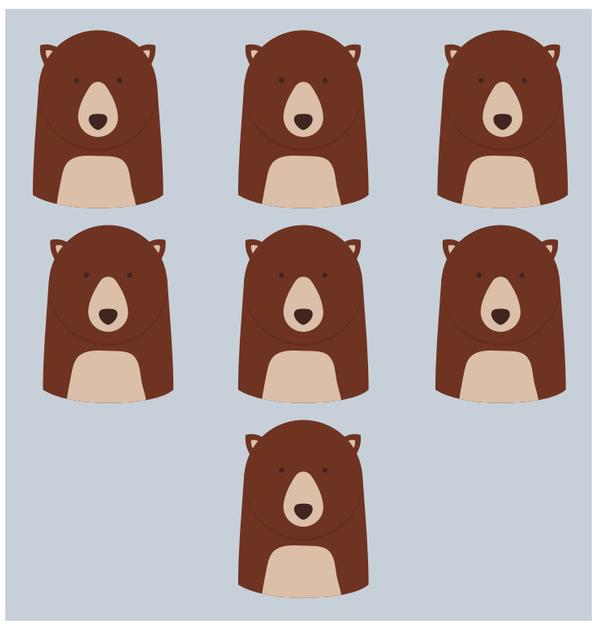	5	7	4	6
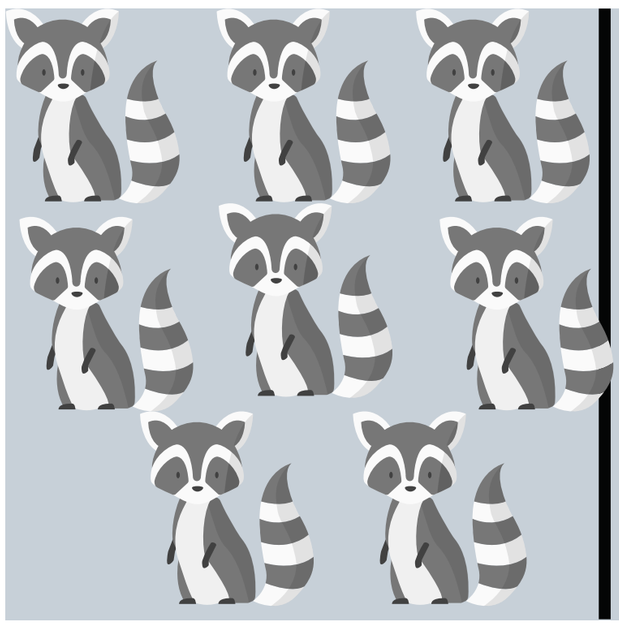	7	8	6	5

Játékliget

Együtt lenni érték

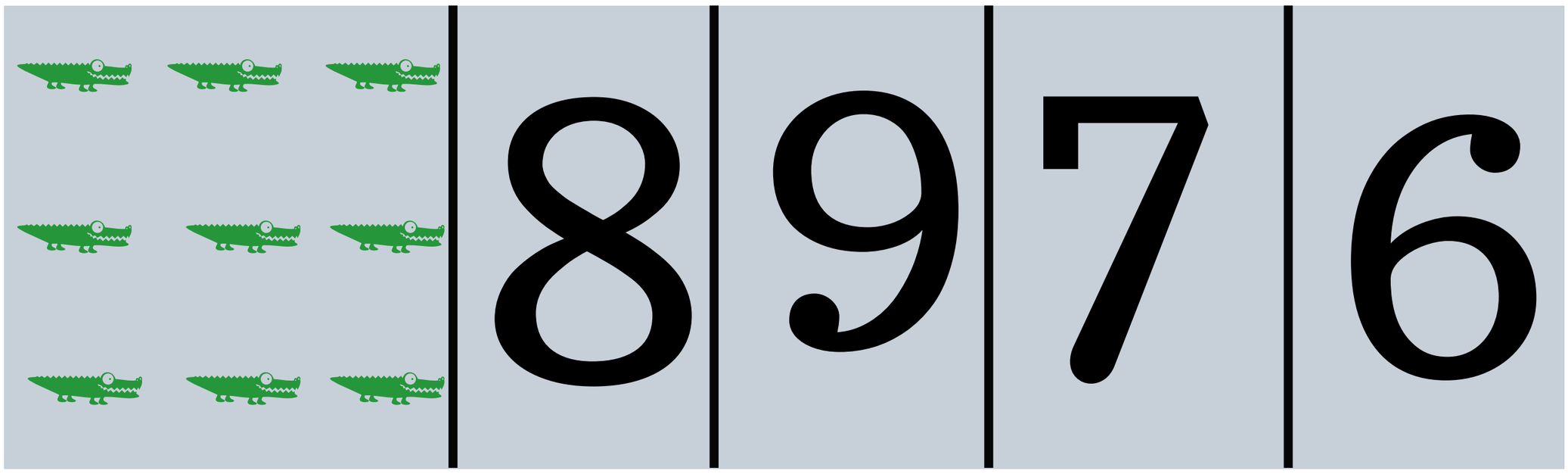

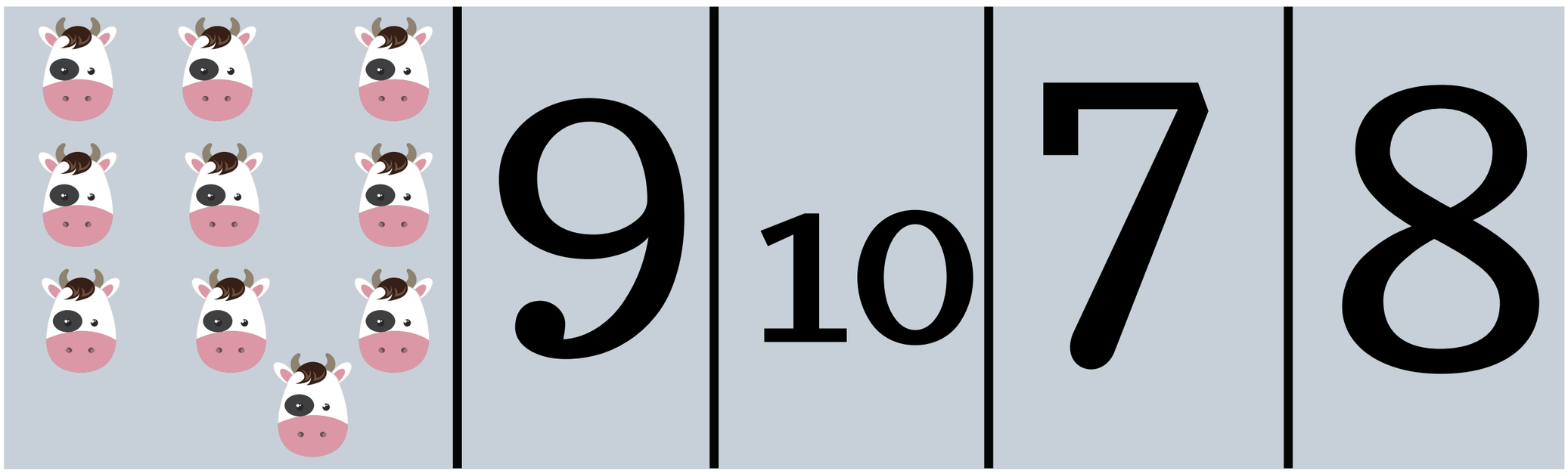

Játékliget

Együtt lenni érték

Játékliget
Együtt lenni érték

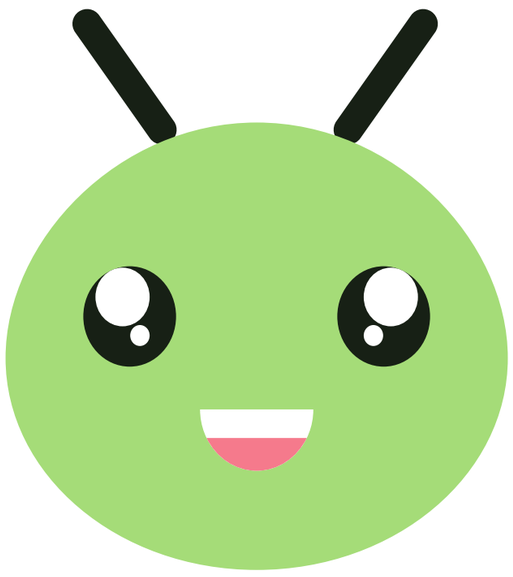

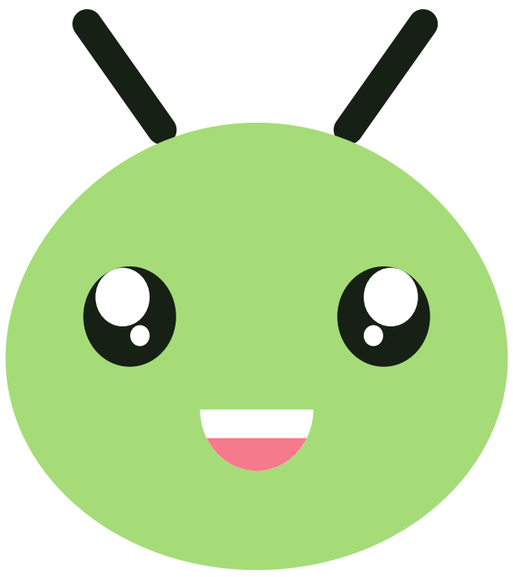

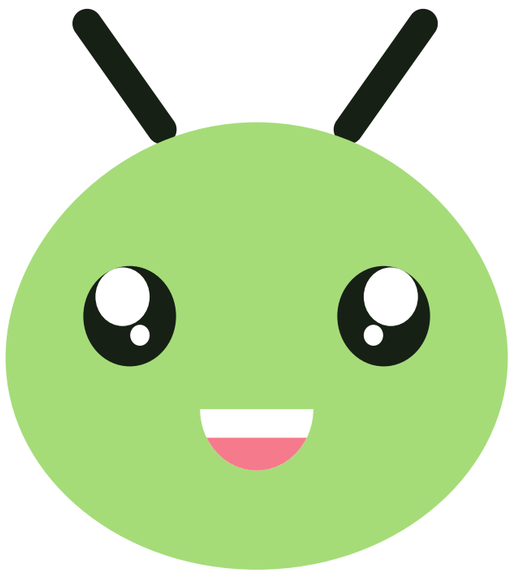

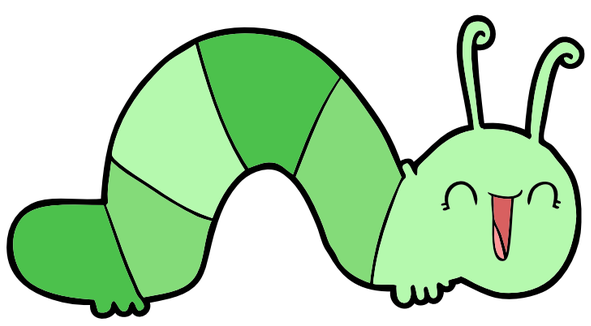

Rakd fel hány gömbje van a kukacnak.

A kukac reggel talált 3 gömböt, délben kettőt.

Reggel, délben két - két gombócot, illetve este is még kettőt talált.

A kukacnak este öt gombóca volt reggelre eggyel kevesebb lett.

Reggel nem talált gömböt a kukac, de délben szerencsére talált hármat. Egyet elvesztett estére.

A kukac talált 3-nál több gombócot, de ötnél kevesebbet.

A kukac reggel kapott a szomszédjától 5-nél kevesebb gömböt. (Több megoldás a jó!)

Ha több kukaccal játszunk - melyiknek van több, van - e ugyan annyi?
Melyikből hány gömböt kell elvenni, hogy ugyan annyi legyen neki, mint a szomszédjának?

Játékliget
Együtt lenni érték

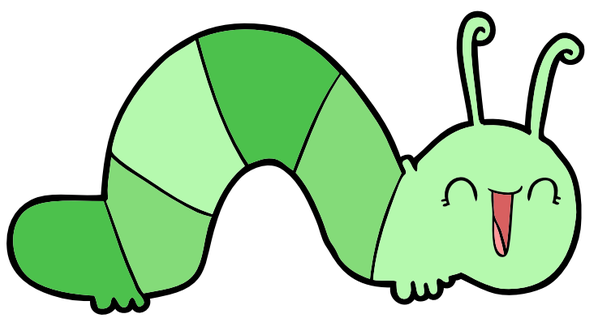

Játékliget

Együtt lenni érték